SCHOOL BASED ASSESSMENT 2023

MODEL PAPER

GRADE 3

GENERAL KNOWLEDGE PART – A (Objective Type)

[Paper A: 50 Marks, Paper B: 50 Marks, Total: 100 Marks]

School : _____

Tehsil : _____ **District:** _____

Student Name : _____ **Section :** _____

Roll Number : _____ **Date :** _____

General Instructions for students : طلبا کے لیے عمومی ہدایات:

1) Use mask & keep at least 3 ft. distance from each other.

۱۔ماسک پہنیں اور آپس میں کم از کم 3 فٹ کا فاصلہ رکھیں۔

2) Read carefully and attempt all questions.

۲۔ غور سے پڑھیں اور تمام سوالات حل کریں ۔

3) Encircle the correct option of each of the Multiple Choice Questions (MCQs) as shown in the example given below.

۳۔ہر کثیر الانتخابی سوال کے صحیح جواب پر دائرہ لگائیں جیسا کہ نیچے دی گئی مثال میں دکھایا گیا ہے ۔

Example : Covid-19 is caused by:

مثال : کووڈ -19 کی وجہ ہے :

a) bacteria بیکٹیریا

b) fungi فنجائی

(c) virus وائرس

d) algae الجی

Result.pk

4) If more than one options are encircled in a question, no mark will be given.

۴۔ اگر کسی سوال میں ایک سے زیادہ جوابات کے گرد دائرہ لگایا گیا تو کوئی نمبر نہیں دیا جائے گا ۔

Total Marks: 50	Part-A (Multiple Choice Questions)	Total Time: 1 Hour

Instructions: Twenty-five (25) Multiple Choice Questions (MCQs) are given in this paper. Each question carries two marks.

ہدایات: اس پرچہ میں پچیس (25) کثیر الانتخابی سوالات دیے گئے ہیں ۔ ہر سوال کے دو نمبر ہیں ۔

Question No.1 : The Sun sets in the:

سوال نمبر 1: سورج کس سمت میں غروب ہوتا ہے؟

(a) East مشرق (b) West مغرب (c) North شمال (d) South جنوب

Question No.2 : Shadow of which of the following objects is NOT formed?

سوال نمبر 2: مندرجہ ذیل میں سے کس کا سایہ نہیں بنتا؟

(a) Wood لکڑی (b) Cat بلی (c) Water پانی (d) Chair کرسی

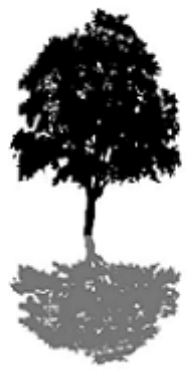

Question No.3 : **The size of the image formed is least in the given image. What time is it?**

سوال نمبر 3: تصویر میں دکھائے گئے سائے کا سائز سب سے چھوٹا ہے۔ یہ کون سا وقت ہے؟

(a) Morning صبح

(b) Noon دوپہر

(c) Evening شام

(d) Night رات

Question No.4 : **Boys choose to go to school on bicycle when petrol becomes expensive. What is called the choosing of bicycle?**

سوال نمبر 4: پٹرول مہنگا ہونے کی صورت میں لڑکے سائیکل پر سکول جانے کا انتخاب کرتے ہیں ۔ سائیکل کا انتخاب کیا کہلائے گا؟

(a) Adaptation مطابقت

(b) Scarcity قلت

(c) Economic choice معاشی انتخاب

(d) Interdependence باہمی انحصار

Question No.5 : **Which of the following acts of humans has changed the natural environment negatively?**

سوال نمبر 5: مندرجہ ذیل میں سے کس انسانی عمل نے قدرتی ماحول کو منفی طریقے سے تبدیل کیا ہے؟

(a) Use of alternate energy resource متبادل توانائی کے وسائل کا استعمال

(b) Control of air pollution فضائی آلودگی پر قابو

(c) Deforestation جنگلات کا کٹاؤ

(d) Plantation شجرکاری

Question No.6 : **Which of the following is an extinct animal?**

سوال نمبر 6: درج ذیل سے ناپید جانور کون سا ہے؟

(a) 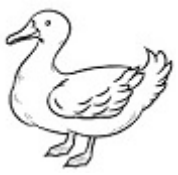

(b) 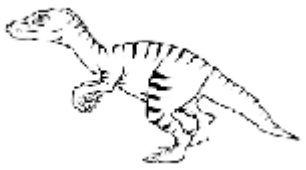

(c) 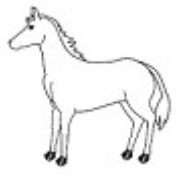

(d) 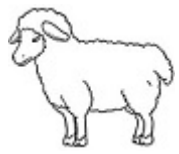

Result.pk

Question No.7 : **Which of the following was the first governor general of Pakistan?**

سوال نمبر 7: مندرجہ ذیل میں سے کون پاکستان کے پہلے گورنر جنرل تھے ؟

(a) Dr. Allama Muhammmad Iqbal ڈاکٹر علامہ محمّد اقبالؒ

(b) Quaid-e-Azam Muhammad Ali Jinnah قائد اعظم محمّد علی جناحؒ

(c) Sir Syed Ahmad Khan سر سید احمد خان

(d) Chaudhary Rehmat Ali چودھری رحمت علی

Question No.8 : **Which of the following personality gave the idea of Pakistan?**

سوال نمبر 8: مندرجہ ذیل میں سے کس شخصیت نے نظریہ پاکستان کا تصور پیش کیا ؟

(a) Quaid-e-Azam Muhammad Ali Jinnah قائد اعظم محمد علی جناحؒ

(b) Allama Iqbal علامہ اقبالؒ

(c) Sir Syed Ahmad Khan سرسید احمد خان

(d) Liaqat Ali Khan لیاقت علی خان

Question No.9 : **In the life cycle of a butterfly, what is formed from the egg?**

سوال نمبر 9: تتلی کے دور حیات میں انڈے سے کیا بنتا ہے؟

(a) Tadpole ٹیڈ پول

(b) Larva لاروا

(c) Pupa پیوپا

(d) Butterfly تتلی

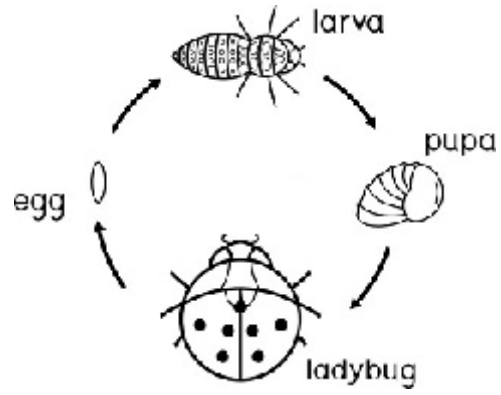

Question No.10 : **Which living thing's life cycle is represented by the given image?**

سوال نمبر 10: دی گئی تصویر سے کس جاندار کی زندگی کا دورحیات ظاہر ہوتا ہے؟

(a) Plant پودا

(b) Bird پرندہ

(c) Insect حشرات

(d) Frog مینڈک

Question No.11 : **The place where organisms live is called:**

سوال نمبر 11: جانداروں کے رہنے کی جگہ کو ۔۔۔۔۔۔۔۔۔۔۔۔۔۔۔۔۔۔ کہتے ہیں۔

(a) habitat مسکن (b) nest گھونسلہ (c) forest جنگل (d) home گھر

Question No.12 : **Fins of fish help in:**

سوال نمبر 12: مچھلیوں کے فنز ۔۔۔۔۔۔۔۔۔۔۔۔۔۔۔۔ میں مدد کرتے ہیں۔

(a) swimming تیرنے (b) watching دیکھنے (c) breathing سانس لینے (d) eating کھانے

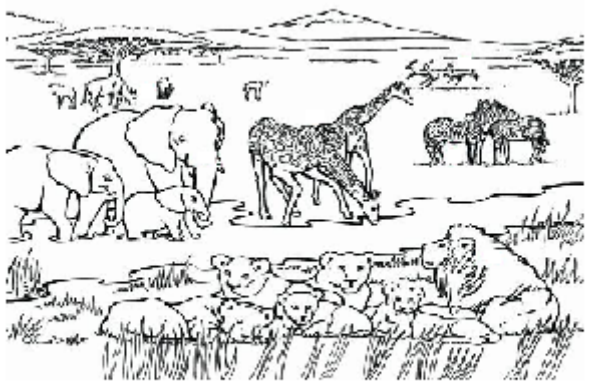

Question No.13 : **Identify the habitat shown in the image.**

سوال نمبر 13: تصویر میں دکھائے گئے مسکن کی نشاندہی کریں ۔

(a) Costal habitat ساحلی مسکن

(b) Grass land گھاس کا میدان

(c) Forest جنگل

(d) Desert صحرا

Question No.14 : **Which of the following animals eats other animals?**

سوال نمبر 14: مندرجہ ذیل میں سے کون سا جانور دوسرے جانوروں کو کھاتا ہے؟

(a) 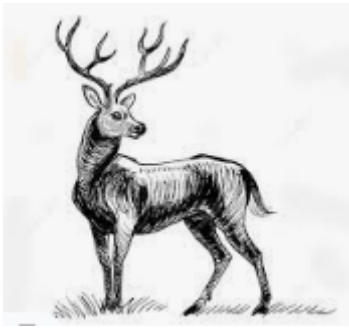

(b) 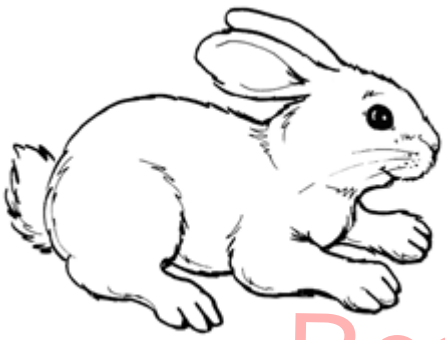

(c) 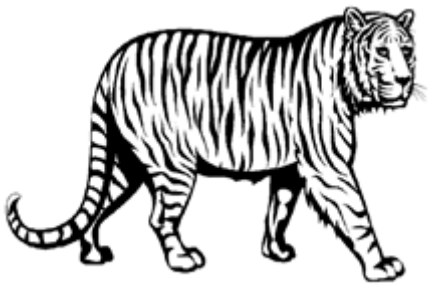

(d) 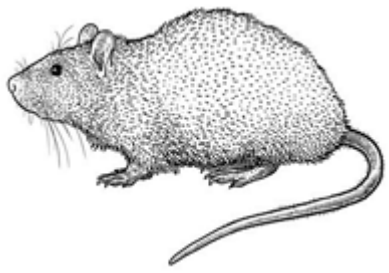

Result.pk

Question No.15 : **What is the role of good community in our lives?**

سوال نمبر 15: ہماری زندگی میں اچھے معاشرے کا کیا کردار ہے؟

(a) Spread disease بیماری پھیلانا (b) Cause problems and conflicts مسائل اور جھگڑے پیدا کرنا

(c) Bring progress and prosperity ترقی اور خوشحالی لانا (d) Use of resources Excessively وسائل کا زیادہ استعمال کرنا

Question No.16 : **Which of the following is responsible to provide protection to citizens?**

سوال نمبر 16: مندرجہ ذیل میں سے کون شہریوں کو حفاظت فراہم کرنے کا ذمہ دار ہے ؟

(a) People لوگ (b) Police پولیس (c) Doctor ڈاکٹر (d) Government حکومت

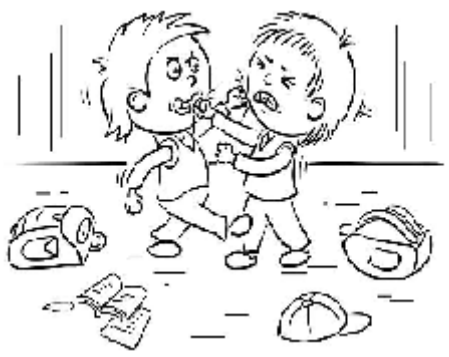

Question No.17 : **Look at the picture in which two kids are fighting. Identify the feelings of the kids in this situation.**

سوال نمبر 17: دی گئی تصویر میں دو بچے لڑ رہے ہے۔ اس صورت حال میں ان کے جذبات کی نشاندہی کریں۔

(a) Happy خوشی

(b) Upset اداسی

(c) Angry غصہ

(d) Tension پریشانی

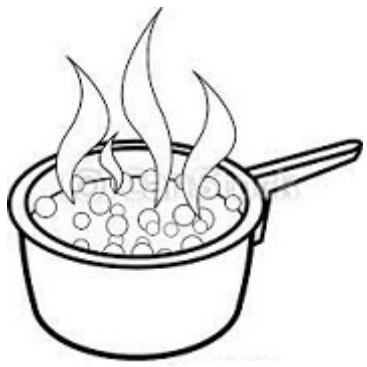

Question No.18 : **Which state of matter is changing as shown in the image?**

سوال نمبر 18: دی گئی تصویر کے مطابق مادہ کی کون سی حالت تبدیل ہو رہی ہے؟

(a) Gas to liquid گیس سے مائع

(b) Liquid to gas مائع سے گیس

(c) Soild to liquid ٹھوس سے مائع

(d) Liquid to solid مائع سے ٹھوس

Question No.19 : **Identify the natural resource of energy from the following.**

سوال نمبر 19: مندرجہ ذیل میں سے توانائی کے قدرتی وسائل کی شناخت کریں۔

(a) 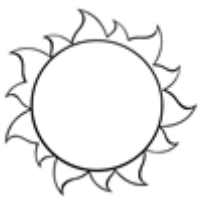

(b) 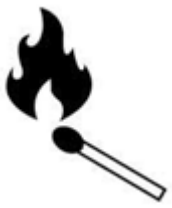

(c) 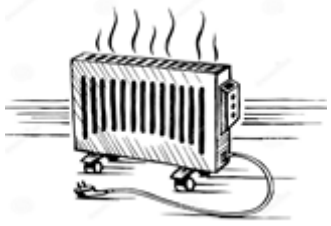

(d) 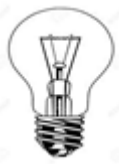

Question No.20 : **In ancient times tools were made up of:**

سوال نمبر 20: قدیم دور میں اوزار کس سے بنے ہوتے تھے؟

(a) Glass شیشہ (b) Rubber ربڑ (c) Stone پتھر (d) Plastic پلاسٹک

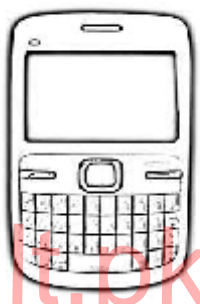

Question No.21 : **Identify the invention shown in the picture.**

سوال نمبر 21: تصویر میں دکھائی گئی ایجاد کی شناخت کریں .

(a) Telephone ٹیلی فون

(b) Mobile phone موبائل فون

(c) Computer کمپیوٹر

(d) Clock گھڑی

Result.pk

Question No.22 : **Which of the following is recent invention?**

سوال نمبر 22: مندرجہ ذیل میں سے کون سی حالیہ ایجاد ہے؟

(a) Wheel پہیہ (b) Radio ریڈیو (c) Cycle سائیکل (d) Internet انٹرنیٹ

Question No.23 : **Identify the ancient mean of transportation from the following.**

سوال نمبر 23: مندرجہ ذیل میں سے قدیم ذرائع آمدورفت کی نشاندہی کریں۔

(a) 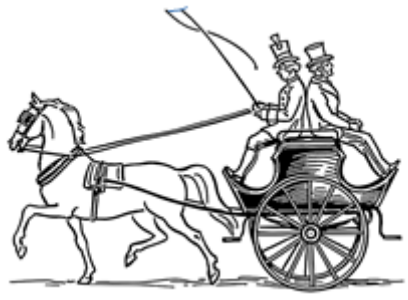

(b) 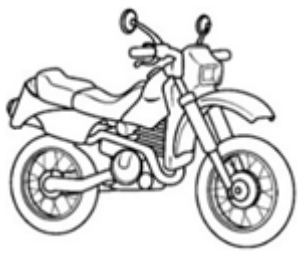

(c) 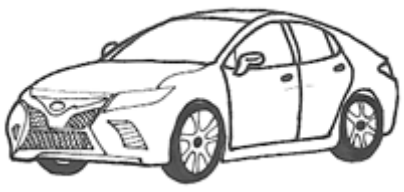

(d) 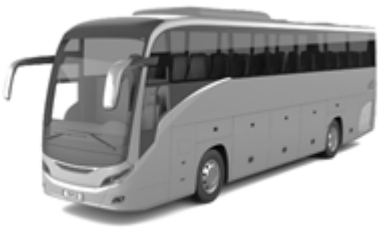

Question No.24 : **Identify the preventive measure from the following for earthquake.**

سوال نمبر 24: درج ذیل میں سے زلزلے سے بچاؤ کے لیے حفاظتی تدبیر کی نشان دہی کریں۔

(a) Jump کودنا (b) Fight جھگڑنا (c) Run بھاگنا (d) Lay down نیچے لیٹنا

Question No.25 : **Which of the following is NOT a safety measure for using electrical equipment?**

سوال نمبر 25: مندرجہ ذیل میں سے کون سا برقی آلات استعمال کرنے کے لیے حفاظتی اقدام نہیں ہے؟

(a) Touching electrical appliances with wet hands گیلے ہاتھوں سے برقی آلات کو چھونا

(b) Do not use more than two items in one plug ایک پلگ میں دو سے زائد اشیا استعمال نہ کرنا

(c) Do not touch the bare wire ننگی تار کو مت چھونا

(d) Keeping electrical appliances away from water برقی آلات کو پانی سے دور رکھنا

Result.pk